© PWN Wydawnictwo Szkolne

KARTA 68

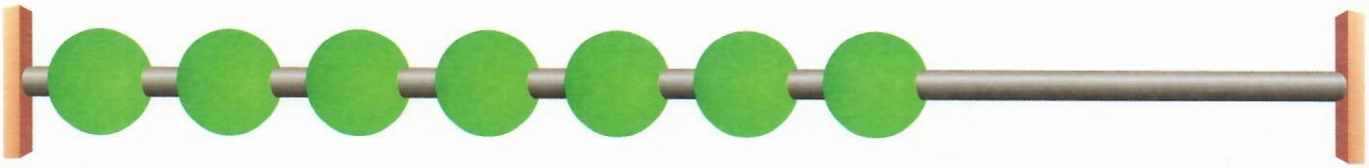

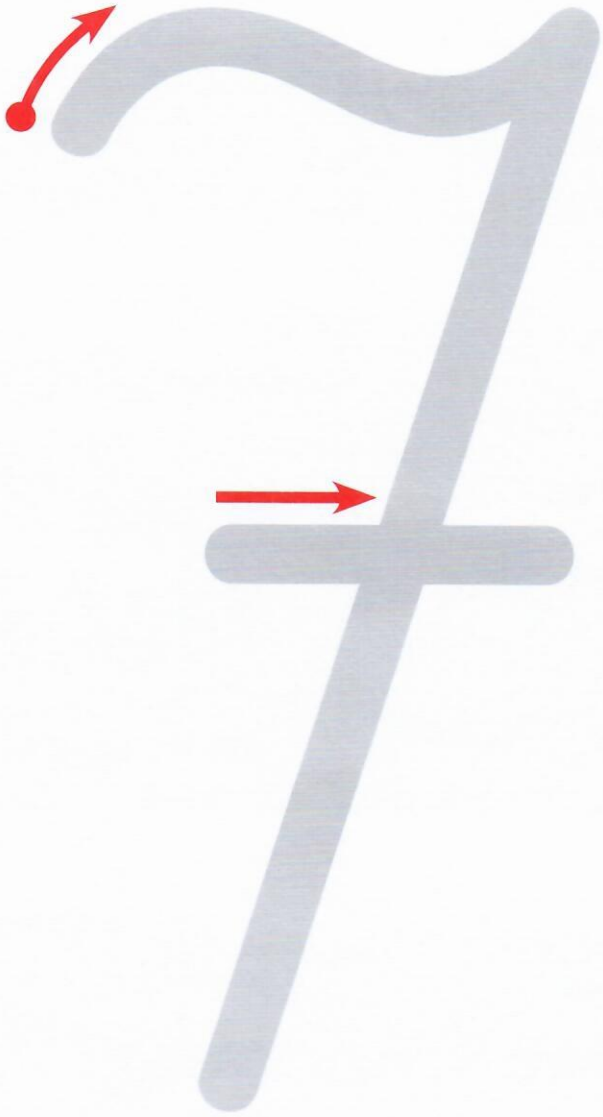

1 POLICZ KORALIKI NA LICZYDLE. NAPISZ KILKA RAZY PALCEM, A POTEM FLAMASTREM CYFRĘ **7**. UŻYJ RÓŻNYCH KOLORÓW. NAPISZ PO ŚLADZIE WYRAZ: **SIEDEM**.

SIEDEM

© PWN Wydawnictwo Szkolne

KARTA 69

1

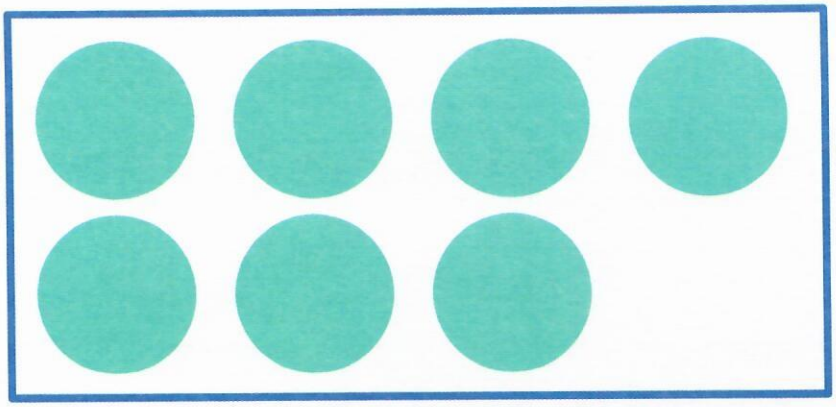

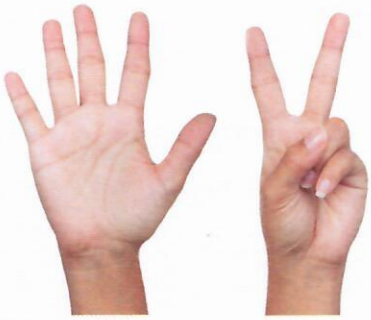

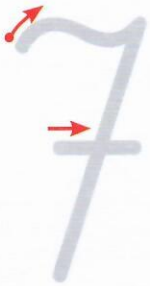

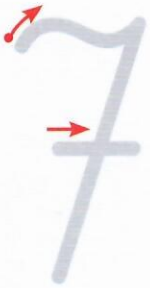

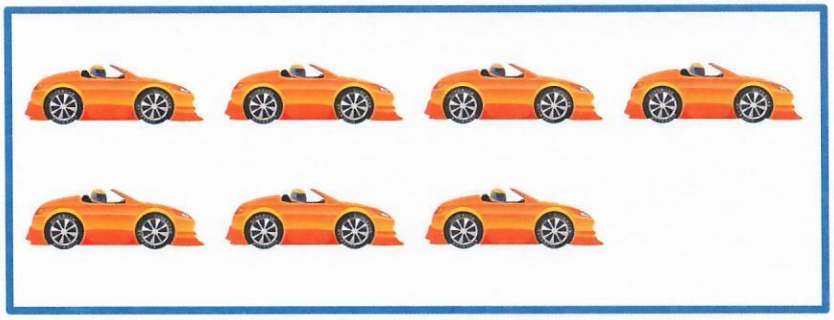

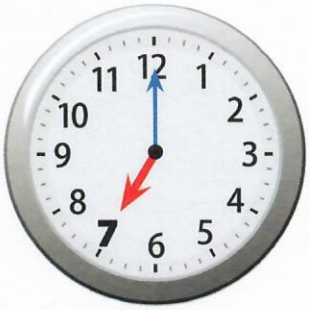

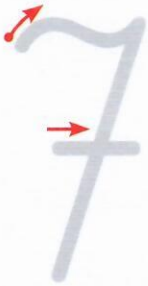

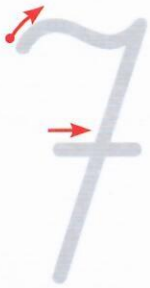

POLICZ I POWIEDZ, ILE JEST. NAPISZ PO ŚLADZIE CYFRĘ **7**.

2

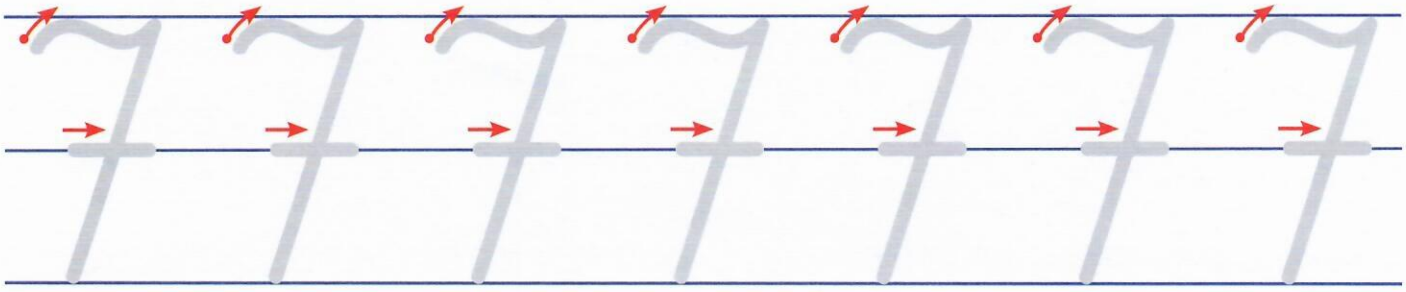

NAPISZ PO ŚLADZIE CYFRĘ **7**.

© PWN Wydawnictwo Szkolne

KARTA 70

1

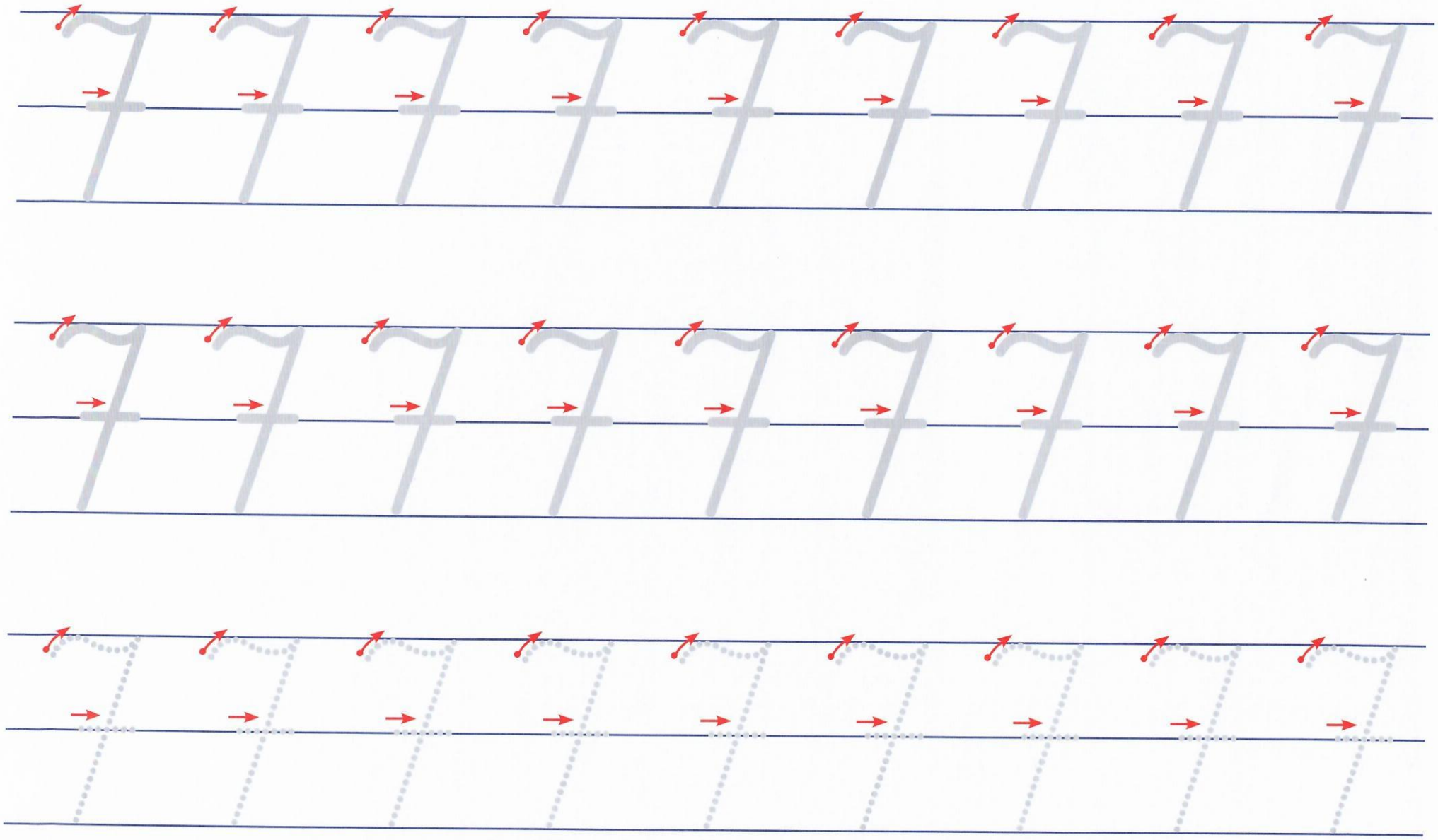

NAPISZ CYFRĘ **7**.

© PWN Wydawnictwo Szkolne

KARTA 71

1

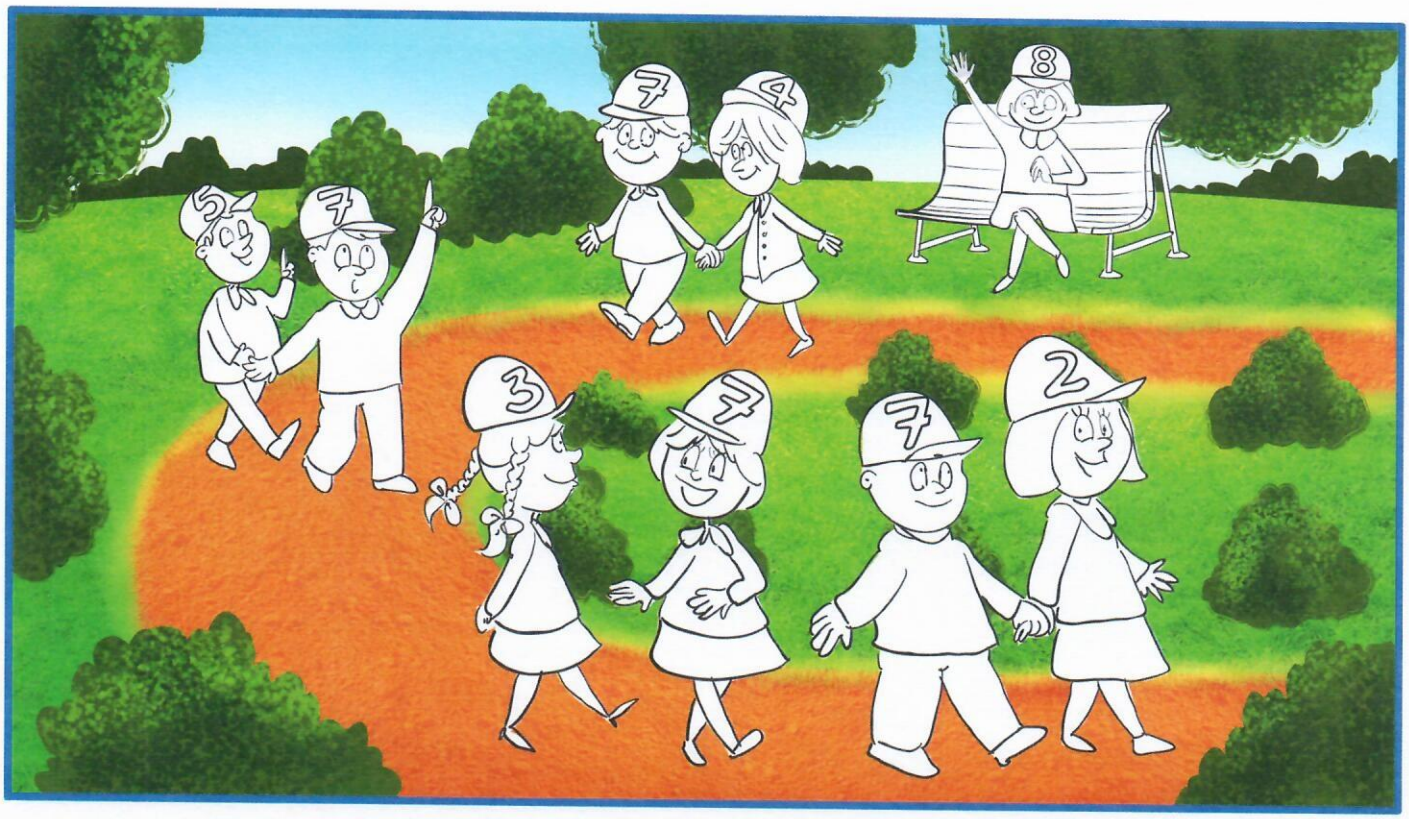

UCZNIOWIE ZE SZKOŁY NUMER 7 POJECHALI NA WYCIECZKĘ. WSZYSCY ZAŁOŻYLI CZAPECZKI Z NUMEREM SZKOŁY. ODSZUKAJ UCZNIÓW TEJ SZKOŁY. POKOLORUJ ICH.

2

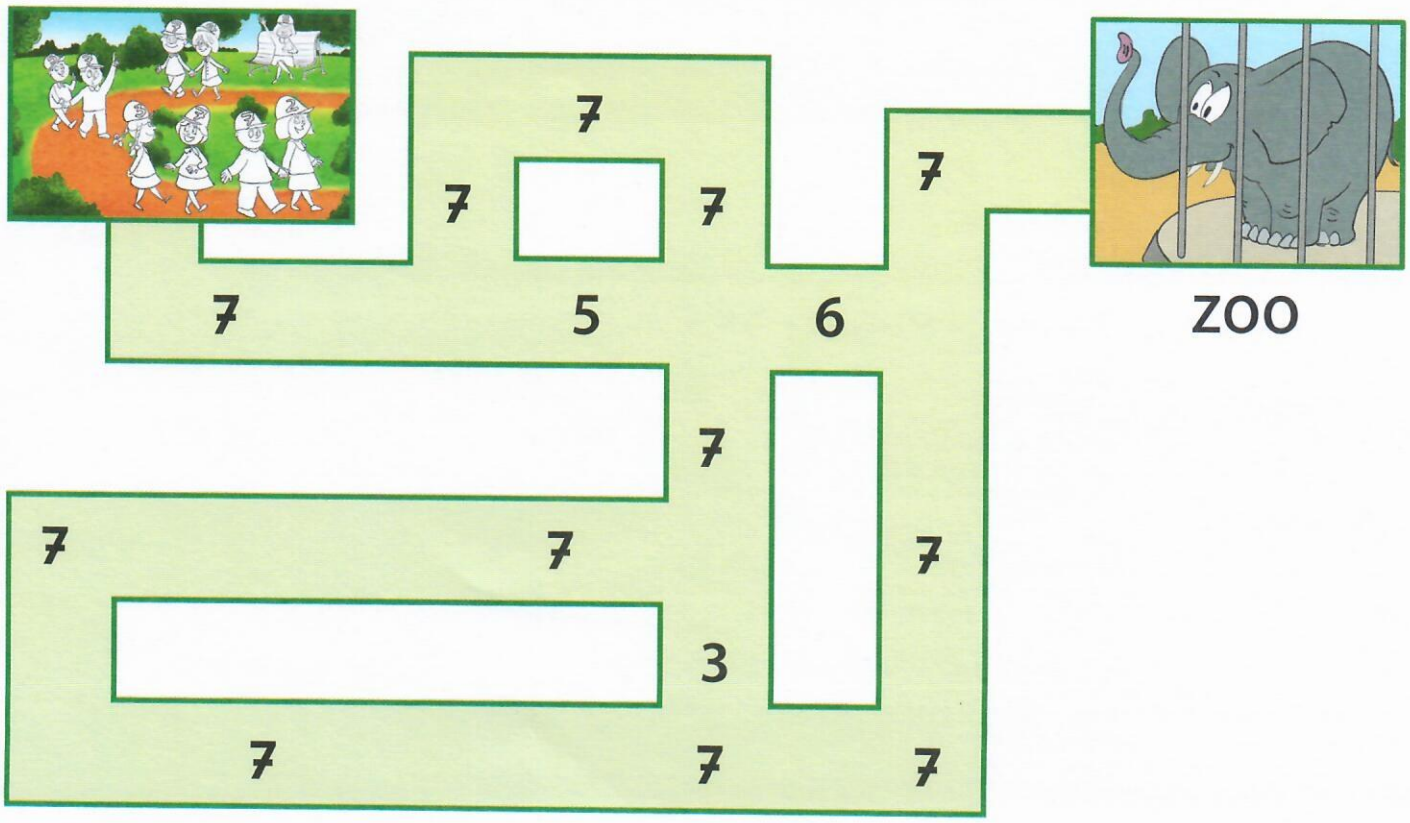

UCZNIOWIE SĄ NA WYCIECZCE. IDĄ DO ZOO. DROGĘ WSKAZUJE CYFRA 7. NARYSUJ ICH DROGĘ.

© PWN Wydawnictwo Szkolne

KARTA 72

1

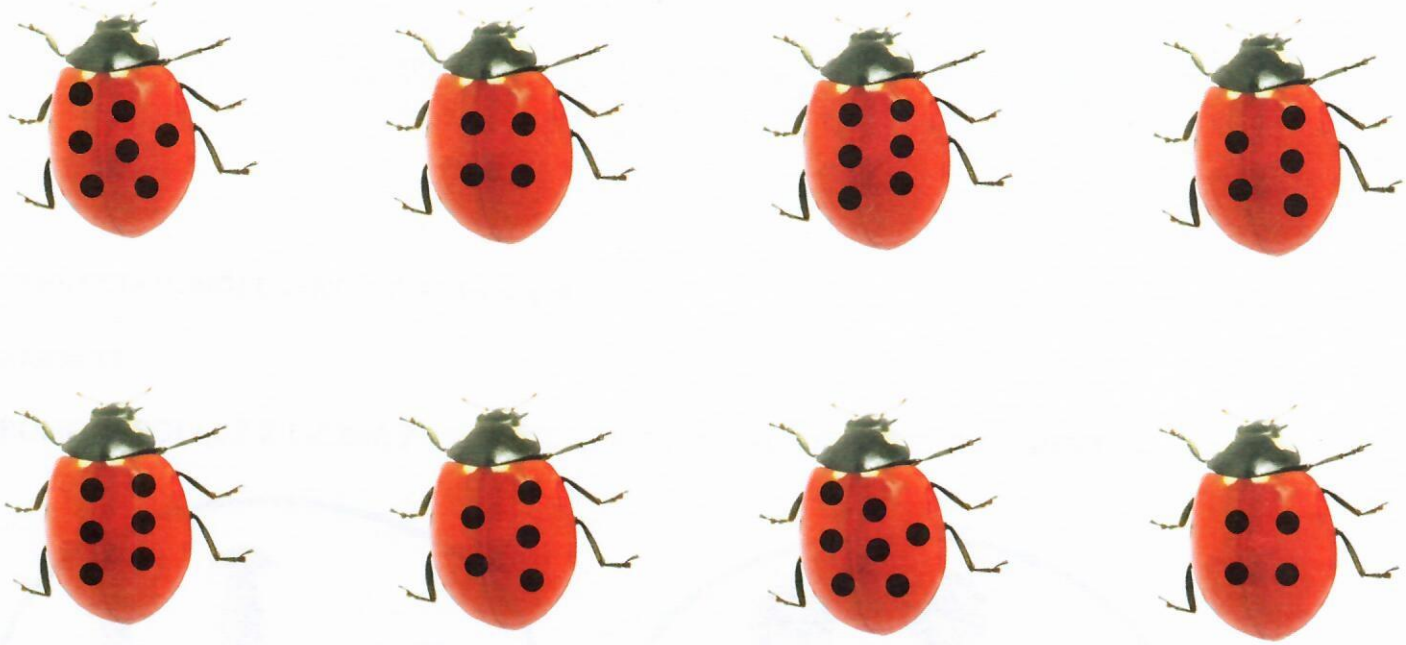

POŁĄCZ BIEDRONKI, KTÓRE MAJĄ TYLE SAMO KROPEK.

2

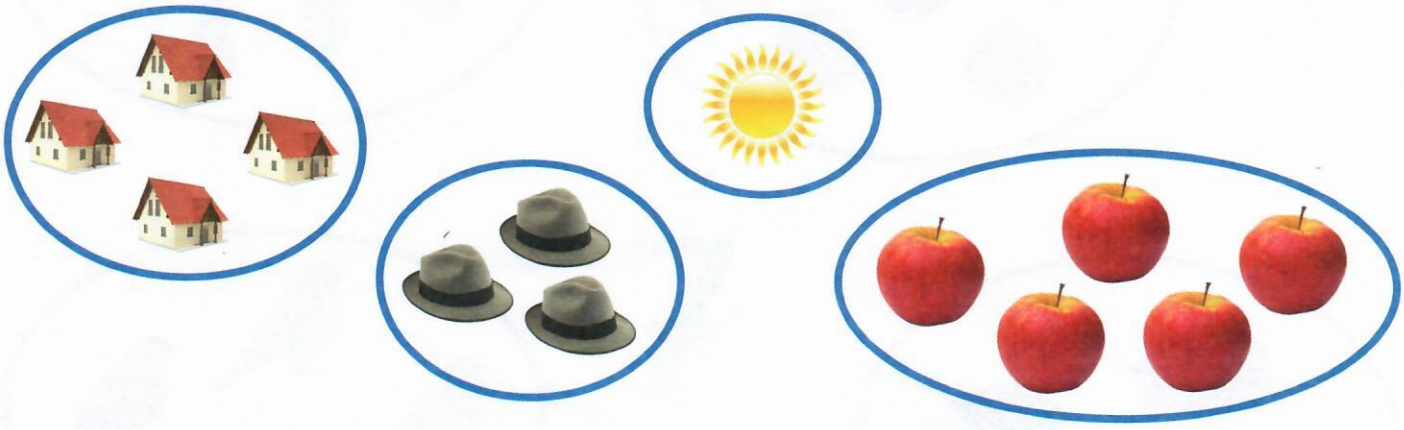

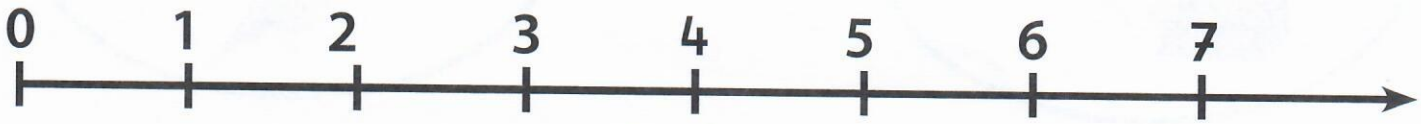

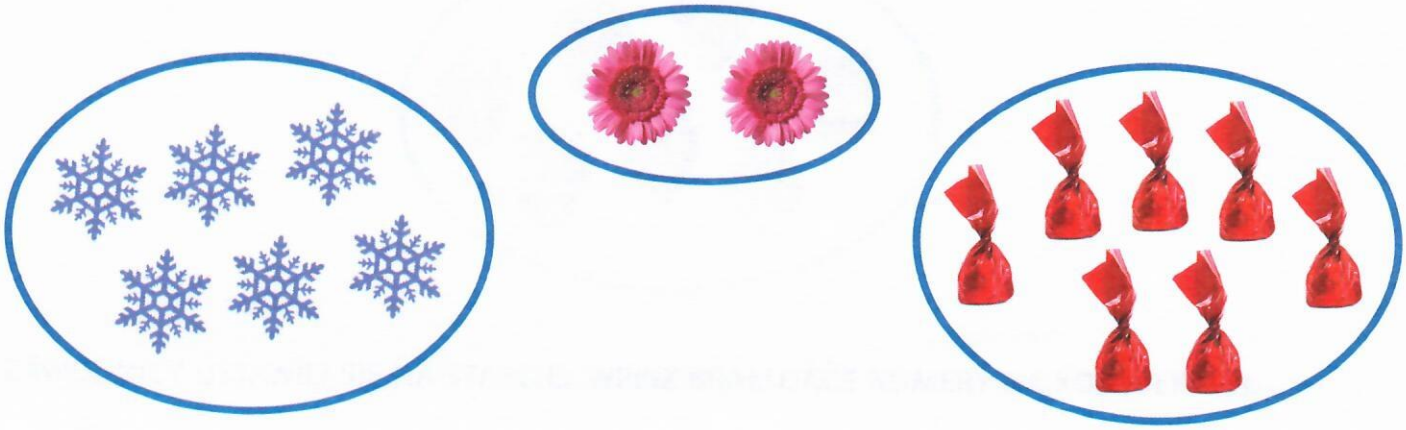

POLICZ ELEMENTY W ZBIORACH I POŁĄCZ JE Z ODPOWIEDNIĄ LICZBĄ.

© PWN Wydawnictwo Szkolne

KARTA 74

1

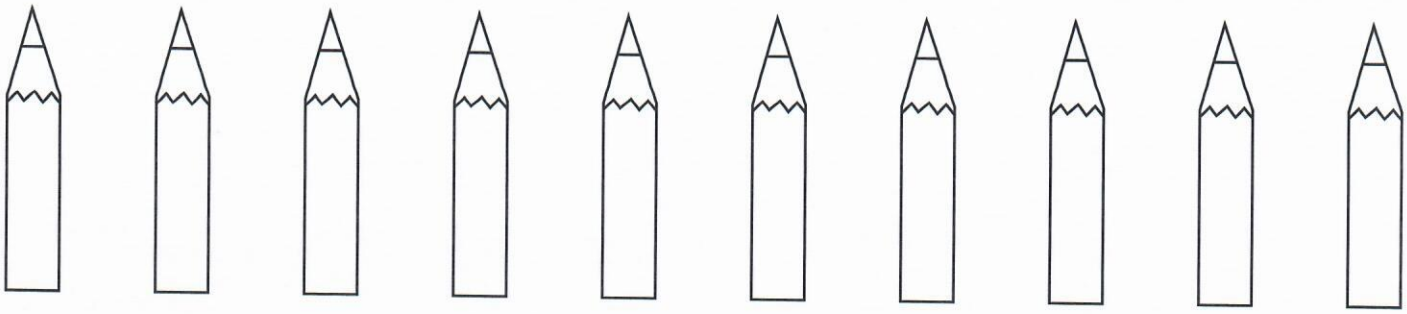

POKOLORUJ **SIÓDMĄ** KREDKĘ OD LEWEJ STRONY NA NIEBIESKO.

2

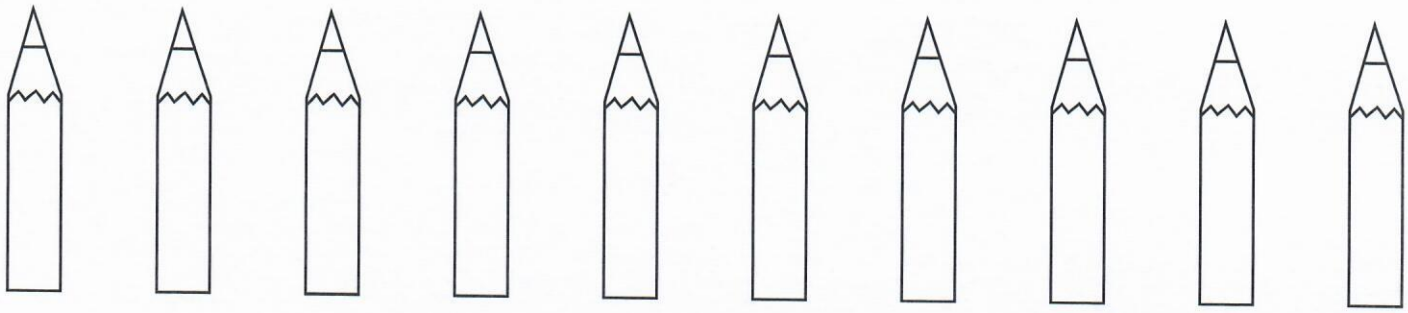

POKOLORUJ **SIÓDMĄ** KREDKĘ OD PRAWEJ STRONY NA CZERWONO.

3

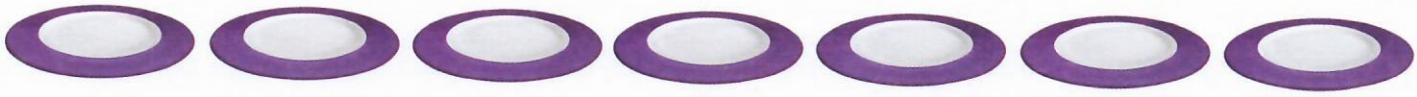

WYTNIJ OBRAZKI. NA **SIÓDMYM** TALERZU OD LEWEJ STRONY PRZYKLEJ JABŁKO.

4

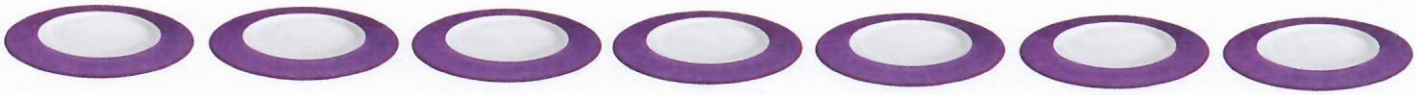

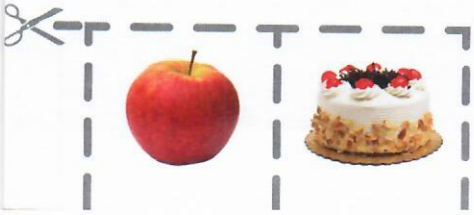

NA **SIÓDMYM** TALERZU OD PRAWEJ STRONY PRZYKLEJ TORT.

© PWN Wydawnictwo Szkolne

KARTA 76

1

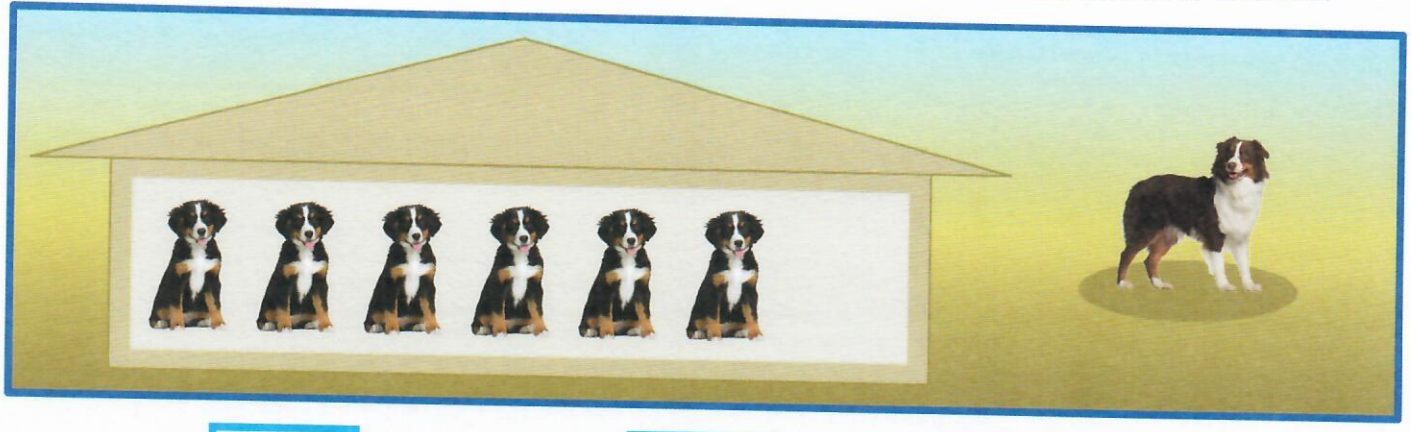

W BUDZIE BYŁO **7** PSÓW. **1** PIES WYSZEDŁ NA PODWÓRKO. ILE PSÓW ZOSTAŁO W BUDZIE?

7 – 1 = ☐

2

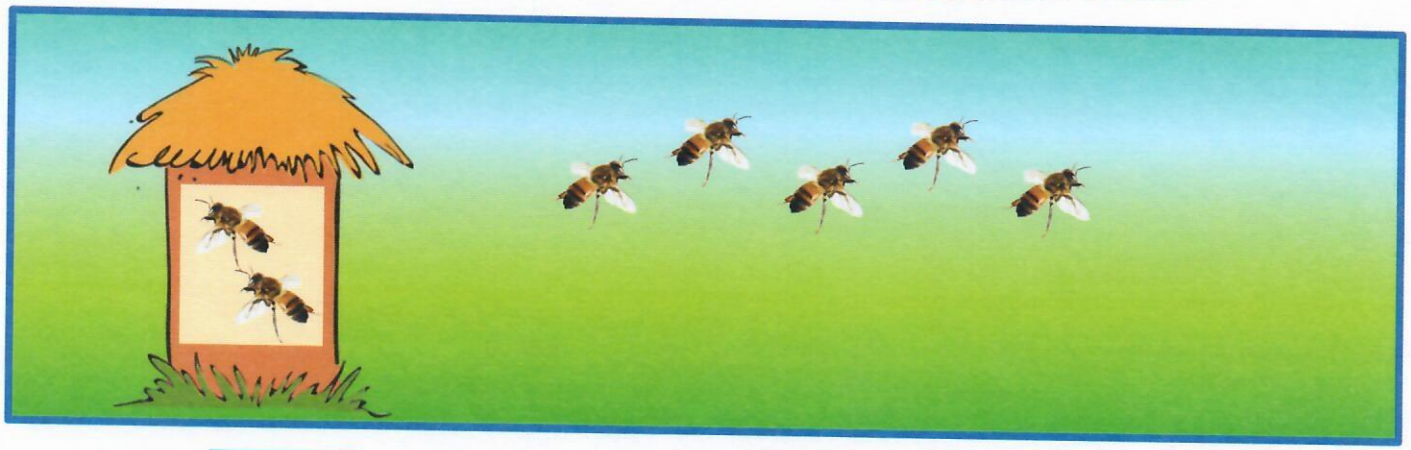

W ULU BYŁO **7** PSZCZÓŁ. **5** PSZCZÓŁ ODLECIAŁO. ILE PSZCZÓŁ ZOSTAŁO W ULU?

☐ – ☐ = ☐

3

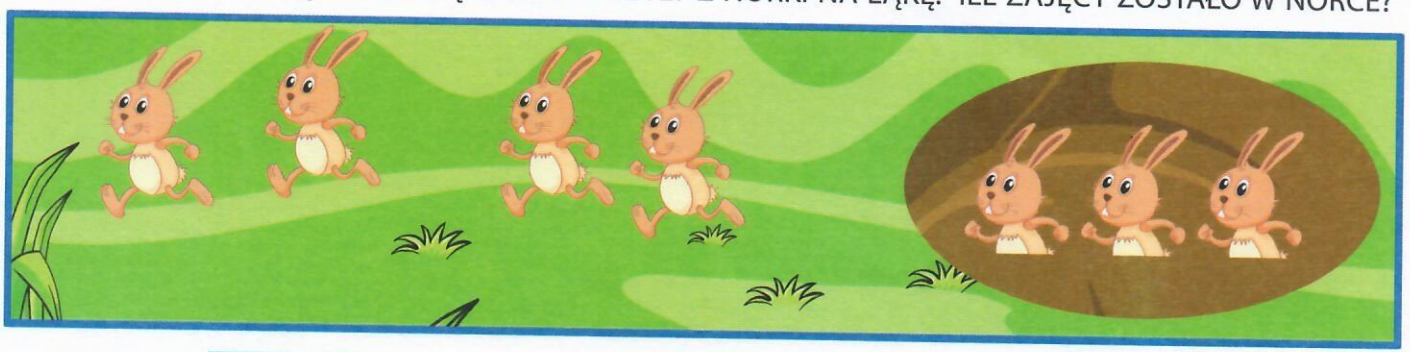

W NORCE BYŁO **7** ZAJĘCY. **4** ZAJĄCE WYSKOCZYŁY Z NORKI NA ŁĄKĘ. ILE ZAJĘCY ZOSTAŁO W NORCE?

☐ – ☐ = ☐